5/4(月)〈4/28 数学自習課題〉

3

角錐・円錐の体積が角柱、円柱の体積の$\frac{1}{3}$であることを調べた。

①

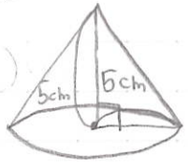

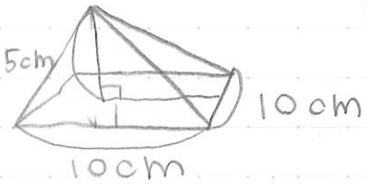

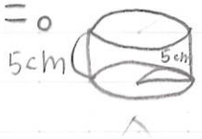

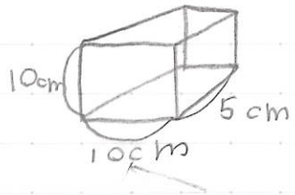

…画用紙で、立体を作った。

②…角

①

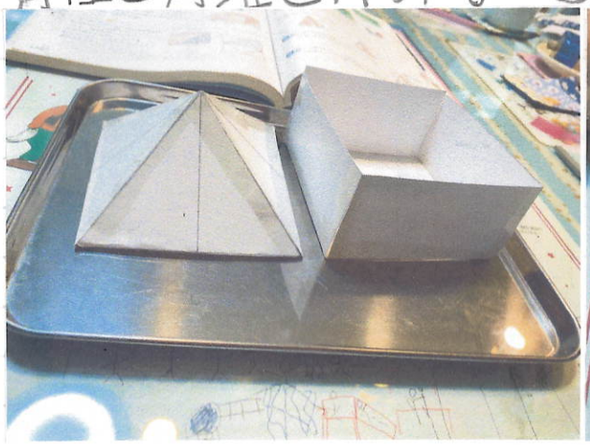

…角柱と角錐を作った。

②

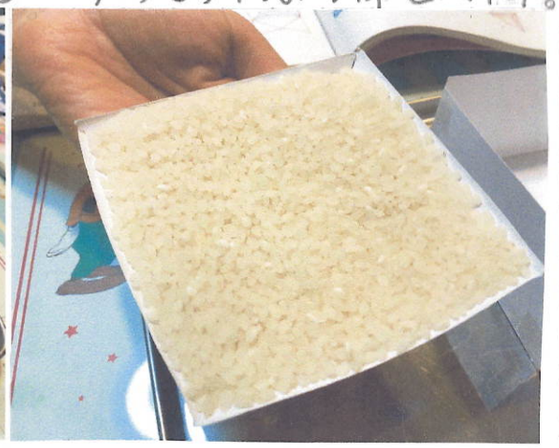

…角錐にすりきり1ぱい米を入れた。

③

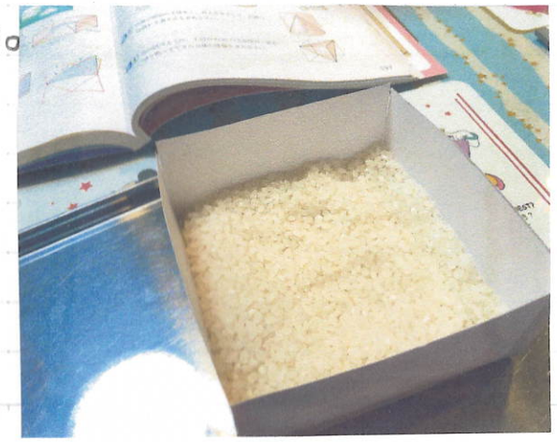

…角柱に②の米を移した。

1ぱい目

④…②・③を二回くり返す。

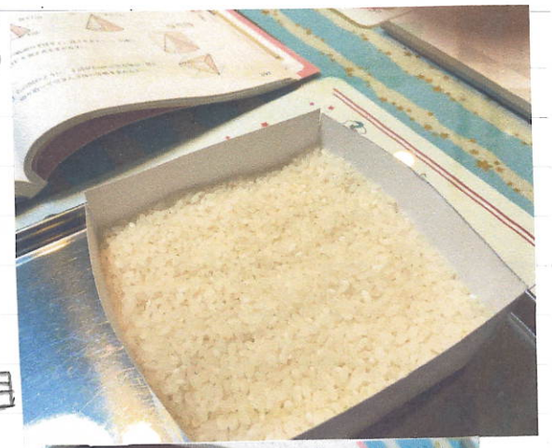

2はい目

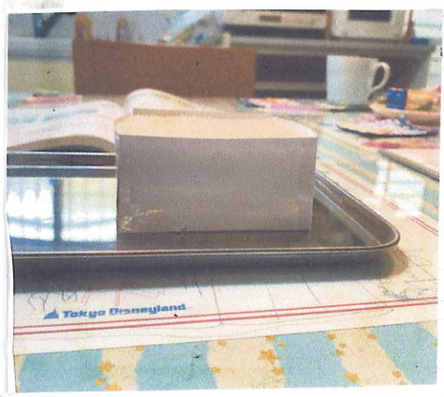

←3はい目→

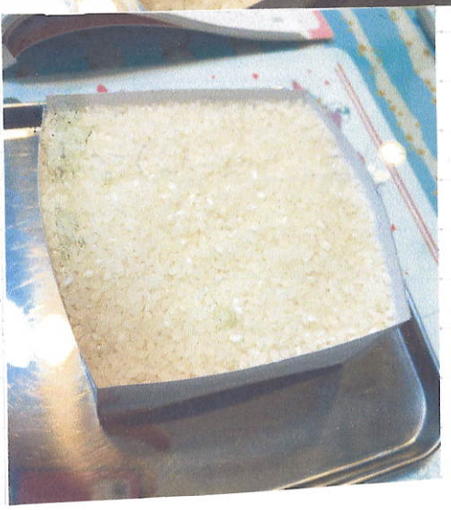

(3ばい目で角柱がいっぱいになりました。)

③…円

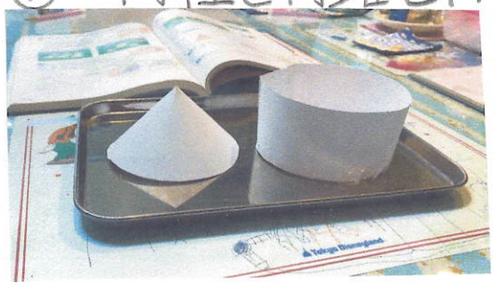

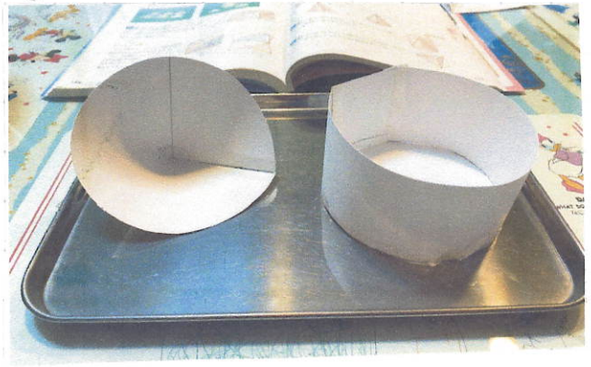

①…円柱と円錐を作った。